３年生　たし算のひっ算［１］　【教科書＿＿ページ】

＿＿月＿＿日（＿＿）　名前＿＿＿＿＿＿＿＿＿＿

1 ２年生のふく習［くり上がりのないたし算］

しき　３２＋１４＝＿＿＿

①位をそろえて　数字をかく

	十	一
	3	2
＋	1	4

位をそろえる

→

②一の位を計算する

	十	一
	3	2
＋	1	4
		6

2＋4＝6

→

③十の位を計算する

	十	一
	3	2
＋	1	4
	4	6

3＋1＝4

2 練習をしましょう

(1)

	2	1
＋	3	6

(2)

	4	7
＋	3	0

(3)

	1	0
＋	8	0

3 今日の学習［くり上がりのないたし算］

しき　２４１＋１３５＝＿＿＿

	2	4	1
＋	1	3	5

位をそろえる

→

①一の位

	2	4	1
＋	1	3	5
			6

1＋5＝6

→

②十の位

	2	4	1
＋	1	3	5
		7	6

4＋3＝7

→

③百の位

	2	4	1
＋	1	3	5
	3	7	6

2＋1＝3

4 練習をしましょう

(1)

	3	7	2
＋	4	1	6

(2)

	5	2	3
＋	2	0	3

(3)

	7	5	3
＋		3	6

(4)

		4	0
＋	8	2	0

(5) 300+546

＋			

(6) 400+400

＋			

(7) 261+7

＋			

(8) 8+691

＋			

(9) 465+214

(10) 702+107

(11) 800+65

(12) 4+903

5 問題をときましょう

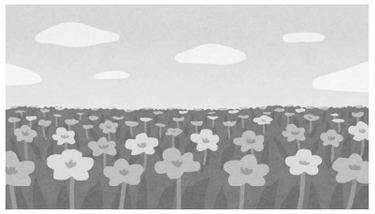

花だんに　赤い花が　１２６本、
白い花が　２３１本　さいています。
花は　ぜんぶで　何本　さいているでしょう。

式＿＿＿＿＿＿＿＿＿＿＿＿＿＿

答＿＿＿＿＿＿＿＿＿＿

３年生　たし算のひっ算［２］　【教科書＿＿ページ】

＿＿月＿＿日（＿＿）　名前＿＿＿＿＿＿＿＿＿＿

1 ２年生のふく習［一の位から十の位にくり上がるたし算］

しき　２４＋３８＝＿＿＿

①位をそろえて　数字をかく

	十	一
	2	4
＋	3	8

位をそろえる

→

②一の位を計算する

	十	一
	2	4
＋	3	8
	1	2

4＋8＝12

→

③十の位を計算する

	十	一
	2	4
＋	3	8
	6 1	2

2＋3＋1＝6

2 練習をしましょう

(1)

	3	6
＋	4	5

(2)

	2	5
＋	4	5

(3)

	2	8
＋		6

3 今日の学習［一の位から十の位にくり上がるたし算］

しき　２３８＋１２６＝＿＿＿

	2	3	8
＋	1	2	6

位をそろえる

→

①一の位

	2	3	8
＋	1	2	6
		1	4

8＋6＝14

→

②十の位

	2	3	8
＋	1	2	6
		6 1	4

3＋2＋1＝6

→

③百の位

	2	3	8
＋	1	2	6
	3	6 1	4

2＋1＝3

4 練習をしましょう

(1)

	3	2	9
＋	2	6	4

(2)

	5	1	6
＋	3	4	7

(3)

	2	6	4
＋			6

(4)

			7
＋	8	0	8

(5) 346+29

＋			

(6) 55+125

＋			

(7) 207+409

＋			

(8) 308+402

＋			

(9) 869+129

(10) 406+235

(11) 509+75

(12) 64+248

5 問題をときましょう

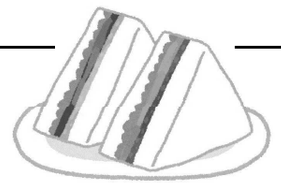

まさるくんは　２３８円のサンドイッチと
１２６円のジュースを　買いました。
いくら　はらえば　よいでしょうか。

式＿＿＿＿＿＿＿＿＿＿＿＿＿＿

答＿＿＿＿＿＿＿＿＿＿

３年生　たし算のひっ算［３］　【教科書＿＿ページ】

＿＿月＿＿日（＿＿）　名前＿＿＿＿＿＿＿＿＿＿

1 ２年生のふく習［十の位から百の位にくり上がるたし算］

しき　６４＋７３＝＿＿＿

①位をそろえて　数字をかく

	十	一
	6	4
＋	7	3

位をそろえる

→

②一の位を計算する

	十	一
	6	4
＋	7	3
		7

４＋３＝７

→

③十の位を計算する

	十	一
	6	4
＋	7	3
1	3	7

６＋７＝１３

2 練習をしましょう

(1)

	7	6
＋	5	1

(2)

	3	7
＋	9	0

(3)

	4	0
＋	6	0

3 今日の学習［十の位から百の位にくり上がるたし算］

しき　１８２＋２４３＝＿＿＿

	1	8	2
＋	2	4	3

位をそろえる

→

①一の位

	1	8	2
＋	2	4	3
			5

２＋３＝５

→

②十の位

	1	8	2
＋	2	4	3
	1	2	5

８＋４＝１２

→

③百の位

	1	8	2
＋	2	4	3
	4	2	5

１＋２＋１＝４

4 練習をしましょう

(1)

	5	3	7
＋	3	9	1

(2)

	2	6	4
＋	4	5	3

(3)

	6	9	0
＋		2	0

(4)

		6	7
＋	5	4	1

(5) 280+685

＋		

(6) 423+283

＋		

(7) 146+92

＋		

(8) 30+470

＋		

(9) 93+264

(10) 510+290

(11) 840+79

(12) 365+372

5 問題をときましょう

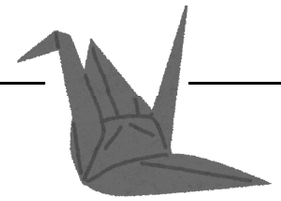

みおさんは　ツルを１７３わ　おりました。
お姉さんから　１４２わ　もらいました。
ツルは　みんなで　何わに　なったでしょうか。

式＿＿＿＿＿＿＿＿＿＿＿＿＿＿

答＿＿＿＿＿＿＿＿＿＿

３年生　たし算のひっ算［４］　【教科書＿＿ページ】

＿＿月＿＿日（＿＿）　名前＿＿＿＿＿＿＿＿＿＿

1 ２年生のふく習［一の位から十の位・十の位から百の位にくり上がるたし算］

しき　７４＋５８＝＿＿＿

①位をそろえて数字をかく

	十	一
	7	4
＋	5	8

位をそろえる

→

②一の位を計算する

	十	一
	7	4
＋	5	8
	1	2

4＋8＝12

→

③十の位を計算する

	十	一
	7	4
＋	5	8
1 1	3 1	2

7＋5＋1＝13

2 練習をしましょう

(1)

	5	4
＋	9	8

(2)

	7	6
＋	4	7

(3)

	8	1
＋	4	9

3 今日の学習［一の位から十の位・十の位から百の位にくり上がるたし算］

しき　２３７＋１７６＝＿＿＿

	2	4	7
＋	1	7	6

位をそろえる

→

①一の位

	2	4	7
＋	1	7	6
		1	3

7＋6＝13

→

②十の位

	2	4	7
＋	1	7	6
	1	2	3

3＋7＋1＝11

→

③百の位

	2	4	7
＋	1	7	6
	4	2	3

2＋1＋1＝4

4 練習をしましょう

(1)

	6	3	8
＋	1	8	9

(2)

	4	8	5
＋	2	8	5

(3)

	5	6	9
＋		8	2

(4)

		4	5
＋	1	8	7

(5) 193+318

＋			

(6) 286+277

＋			

(7) 21+289

＋			

(8) 99+99

＋			

(9) 214+198

(10) 469+365

(11) 757+53

(12) 67+394

5 問題をときましょう

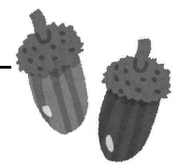

こうすけくんは どんぐりを　１９８こ ひろいました。
お兄さんから １１４こ もらいました。
どんぐりは あわせて 何こでしょう。

式＿＿＿＿＿＿＿＿＿＿＿＿＿＿

答＿＿＿＿＿＿＿＿＿＿

３年生　たし算のひっ算［５］　【教科書＿＿ページ】

＿＿月＿＿日（＿＿）　名前＿＿＿＿＿＿＿＿＿＿

1 ２年生のふく習［一の位から百の位までくり上がるたし算］

しき　６４＋３９＝＿＿＿

①位をそろえて　数字をかく

	十	一
	6	4
＋	3	9

位をそろえる

→

②一の位を計算する

	十	一
	6	4
＋	3	9
	1	3

4＋9＝13

→

③十の位を計算する

	十	一
	6	4
＋	3	9
1 1	0 1	3

6＋3＋1＝10

2 練習しましょう

(1)

	7	9
＋	2	4

(2)

	1	5
＋	8	6

(3)

	9	8
＋		7

3 今日の学習［一の位から百の位までくり上がるたし算］

しき　２３４＋２６８＝＿＿＿

	2	3	4
＋	2	6	8

位をそろえる

→

①一の位

	2	3	4
＋	2	6	8
		1	2

4＋8＝12

→

②十の位

	2	3	4
＋	2	6	8
	1	0	2

3＋6＋1＝10

→

③百の位

	2	3	4
＋	2	6	8
	5	0	2

2＋2＋1＝5

4 練習をしましょう

(1)

	4	5	7
＋	3	4	6

(2)

	2	8	9
＋	6	1	4

(3)

		7	8
＋	5	2	6

(4)

	4	0	7
＋		9	7

(5) 328+578

＋			

(6) 762+139

＋			

(7) 396+5

＋			

(8) 14+89

＋			

(9) 109+298

(10) 345+457

(11) 8+292

(12) 67+38

5 問題をときましょう

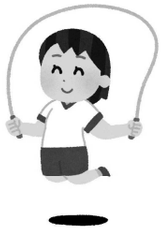

けんじくんは　なわとびを　１９８回　とびました。
おねえさんは　１０４回　おおく　とびました。
おねえさんは　なわとびを　何回とんだでしょう。

式＿＿＿＿＿＿＿＿＿＿＿＿＿＿

答＿＿＿＿＿＿＿＿＿＿

３年生　たし算のひっ算［６］　【[1]～[5]のまとめ】

___月___日（___）　名前＿＿＿＿＿＿＿＿＿＿

1 練習をしましょう

(1) 336 + 427

(2) 245 + 363

(3) 58 + 239

(4) 7 + 402

(5) 342+526

(6) 368+286

(7) 22+79

(8) 653+165

(9) 8+795

(10) 800+65

(11) 320+530

(12) 343+137

(9) 184+20

(10) 60+666

(11) 689+283

(12) 406+196

(13) 129+298

(14) 345+451

(15) 8+282

(16) 67+38

2 問題をときましょう

(1)

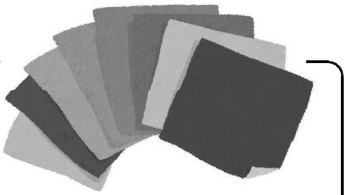

みおさんは ツルを ２２７わ おりました。
おねえさんから １０４わ もらいました。
ツルは みんなで なんわになったでしょうか。

式＿＿＿＿＿＿＿＿＿＿＿＿

答＿＿＿＿＿＿＿＿＿＿

(2)

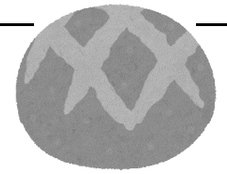

こうすけくんは １３４円のカレーパンと、
９８円の ジュースを買いました。
いくら はらったでしょう。

式＿＿＿＿＿＿＿＿＿＿＿＿

答＿＿＿＿＿＿＿＿＿＿

(3)

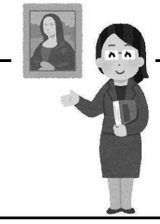

きのう、はくぶつかんに ７７２人が きました。
今日は きのうより １２６人 おおく きたそうです。
今日は 何人 きたのでしょうか。

式＿＿＿＿＿＿＿＿＿＿＿＿

答＿＿＿＿＿＿＿＿＿＿

３年生　たし算のひっ算［７］　【教科書＿＿ページ】

＿＿月＿＿日（＿＿）　名前＿＿＿＿＿＿＿＿＿＿

1 今日の学習［四ケタどうしのたし算］

しき　２１５４＋１３４２＝＿＿＿＿

①位をそろえて数字をかく → ②一の位を計算する → ③十の位を計算する → ③百の位を計算する → ④千の位を計算する

	2	1	5	4
+	1	3	4	2

位をそろえる

	2	1	5	4
+	1	3	4	2
				6

４＋２＝６

	2	1	5	4
+	1	3	4	2
			9	6

５＋４＝９

	2	1	5	4
+	1	3	4	2
		4	9	6

１＋３＝４

	2	1	5	4
+	1	3	4	2
	3	4	9	6

２＋１＝３

2 練習をしましょう［くり上がりのないたし算・くり上がり１か所のたし算］

(1)

	3	5	8	2
+	2	3	1	6

(2)

	4	8	0	0
+	5	0	0	0

(3)

	3	1	5	4
+		7	0	2

(4)

	4	3	2	8
+	3	5	2	3

(5)

	2	6	1	2
+		3	4	9

(6)

	7	3	8	4
+	1	3	6	3

(7)

			6	5
+	7	3	8	4

(8)

	3	4	1	2
+	2	8	6	4

(9)

	5	7	2	9
+	2	6	5	0

3 練習をしましょう［くり上がり２～３か所のたし算］

(1) 2803+6809

	2	8	0	3
+	6	8	1	9

(2) 1962+3682

	1	9	6	2
+	3	6	8	2

(3) 47+7353

			4	7
+	7	3	5	3

(4) 6585+1624

+				

(5) 4270+893

+				

(6) 4698+1725

+				

(7) 3666+784

(8) 235+928

(9) 287+894

4 練習をしましょう［くり上がり２～３段階のたし算］

(1) 3571+2529

	3	5	7	1
+	2	5	2	9

(2) 477+8597

+				

(3) 1096+905

+				

【問題を作ろう】

＿＿月＿＿日（＿＿）　名前＿＿＿＿＿＿＿＿＿＿＿＿

○ 問題を作って練習をしましょう

①　②　③　④

⑤　⑥　⑦　⑧

⑨　⑩　⑪　⑫

⑬　⑭　⑮　⑯

⑰　⑱　⑲　⑳

【問題を作ろう】

＿＿月＿＿日（＿＿）　名前＿＿＿＿＿＿＿＿＿＿＿＿

○ 問題を作って練習をしましょう

①　②　③

④　⑤　⑥

⑦　⑧　⑨

⑩　⑪　⑫

⑬　⑭　⑮